Rekenen, thema Engeland UK

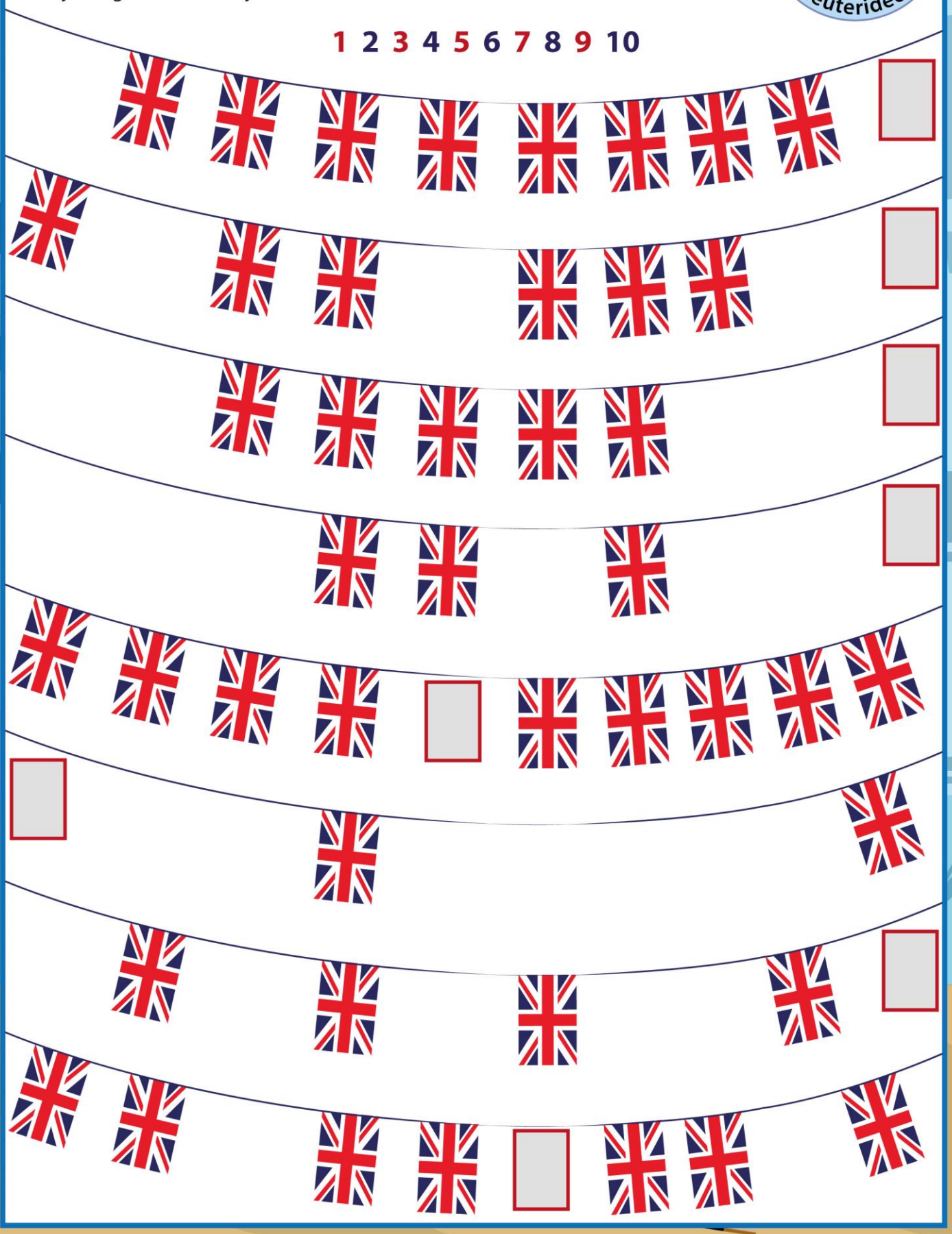

Aan iedere lijn moeten 10 vlaggetjes. Hoeveel vlaggetjes mis je aan iedere lijn?
Schrijf dat getal in het vakje.

1 2 3 4 5 6 7 8 9 10

Alleen voor direct gebruik met kleuters

© kleuteridee.nl